Evaluation maths CP septembre

Nom ……

Prénom ……

Ecole ……

☼ Exercice 1

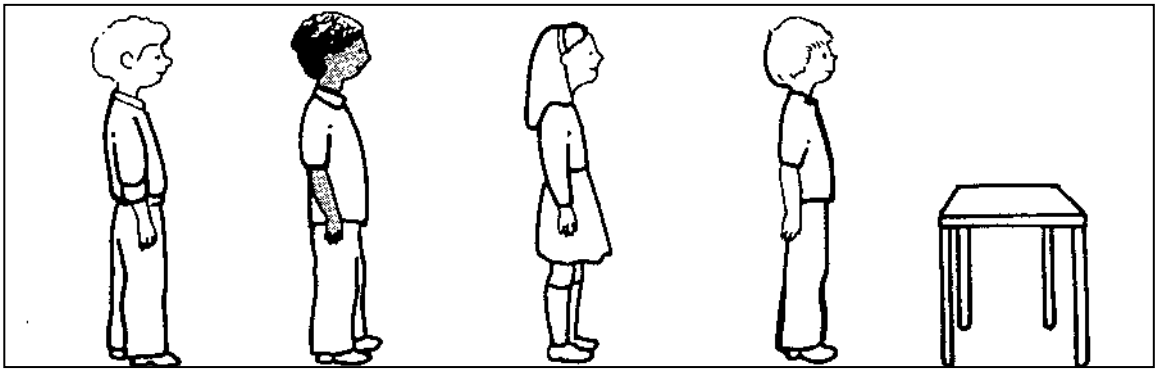

Fais une croix sur l'enfant qui est le dernier de la file.

Δ Exercice 2

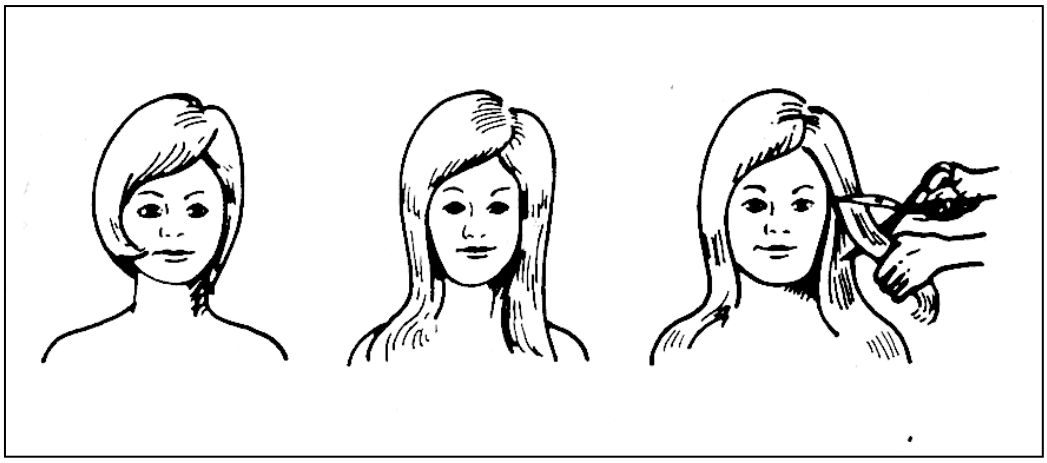

Fais une croix sur l'image de la petite fille après qu'on lui ait coupé les cheveux.

✕ Exercice 3

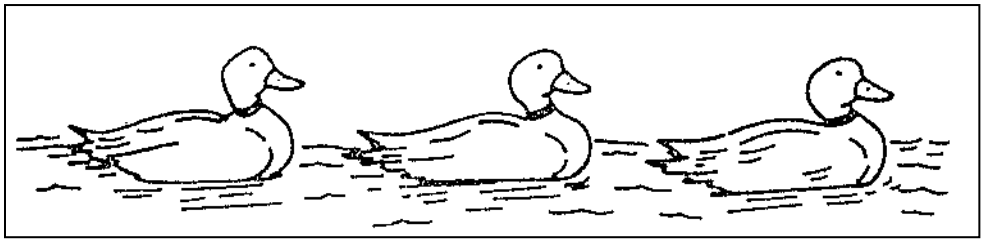

Fais une croix sur le premier canard.

◊ Exercice 4

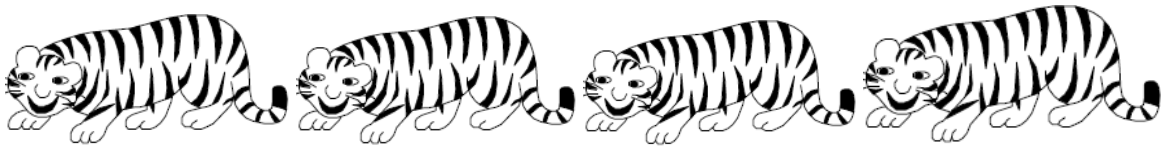

Fais une croix sur le troisième animal.

O Exercice 5

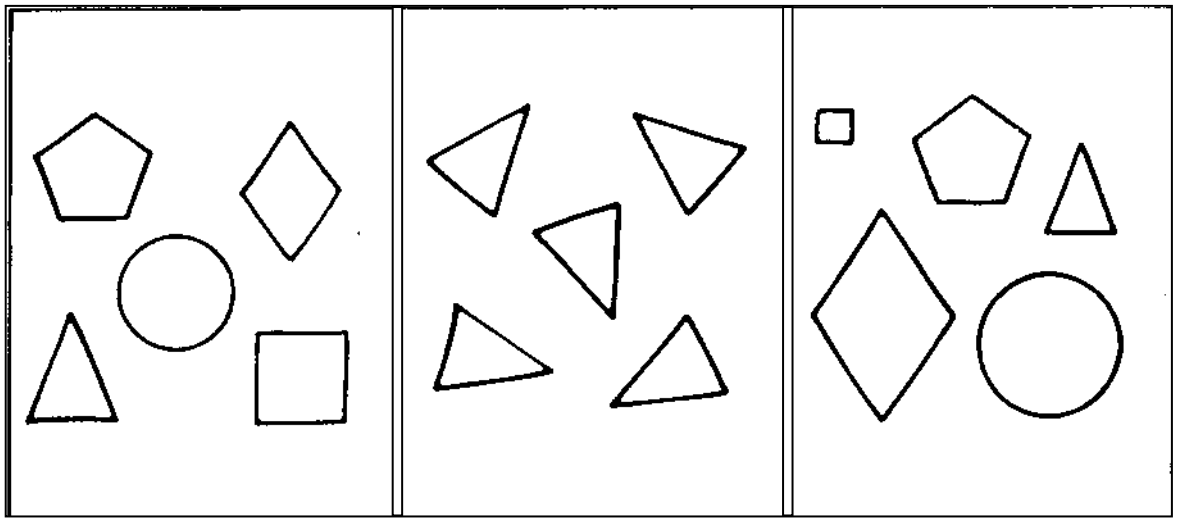

Fais une croix sur l'image dont toutes les formes sont pareilles…

☼ Exercice 6

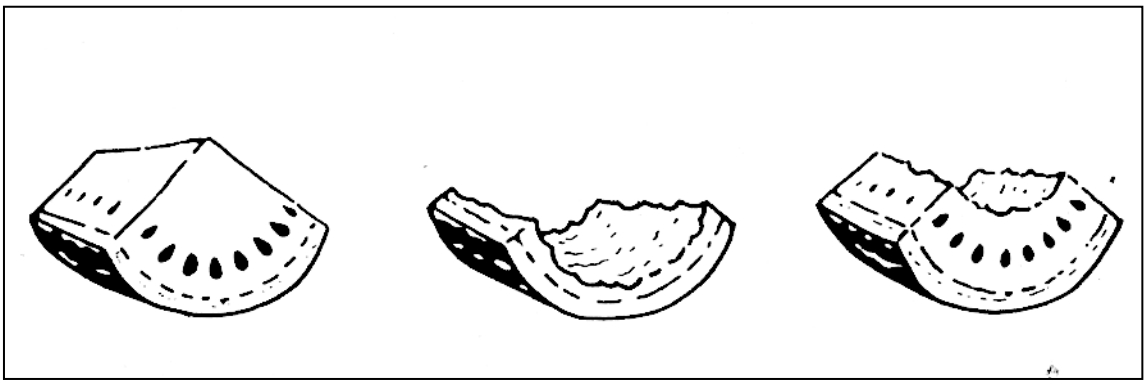

Fais une croix sur l'image de la pastèque avant qu'elle soit mangée.

▲ Exercice 7

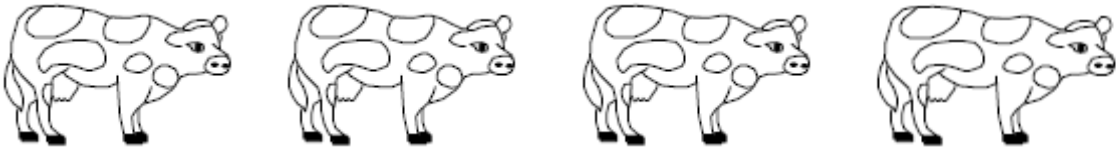

Fais une croix sur le deuxième animal…

◊ Exercice 8

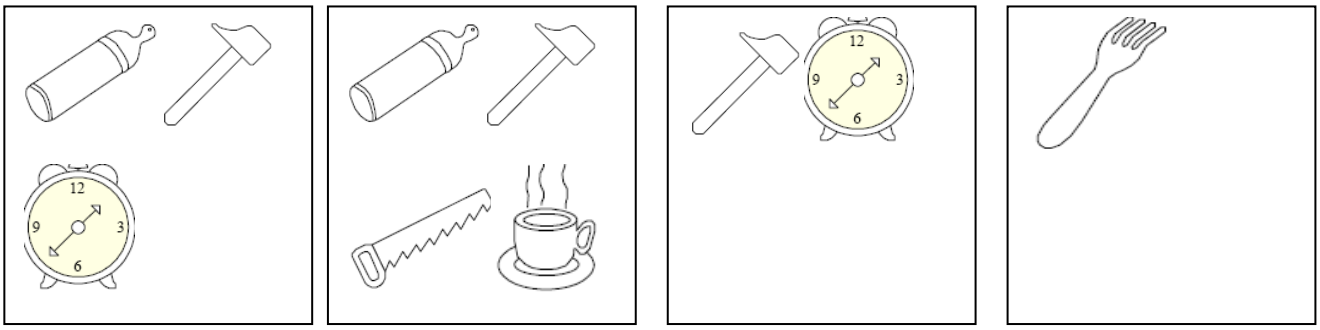

Entoure la boite qui a le plus d'objets.

Δ Exercice 9

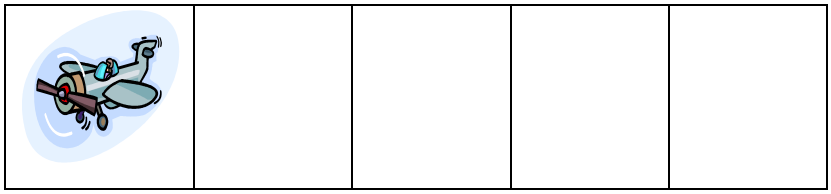

Ecris dans les cases les nombres que je dicte.

☼ Exercice 10

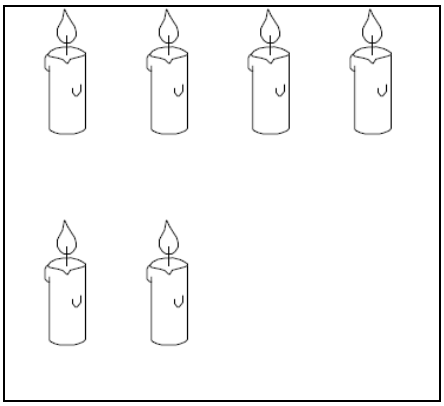

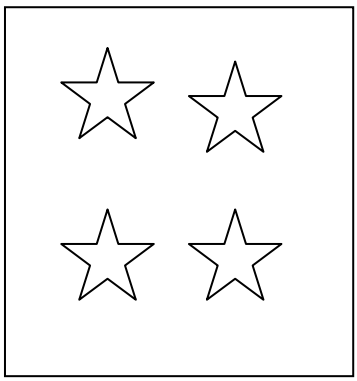

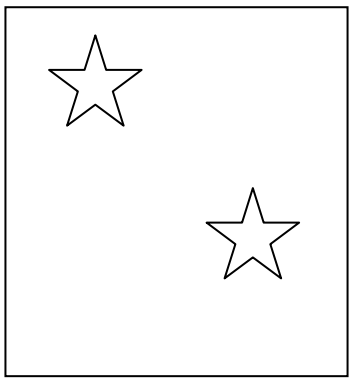

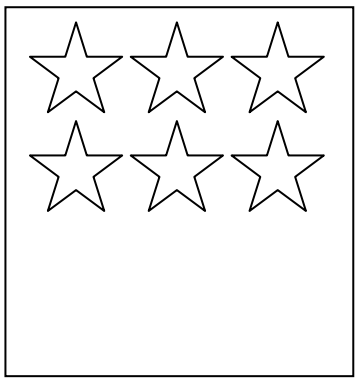

Entoure la boite où il y a autant de bougies que d'étoiles.

• Exercice 11

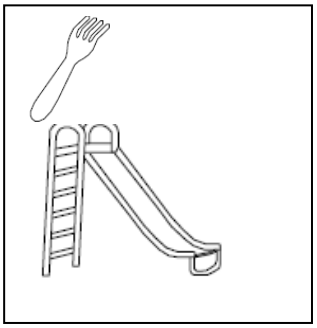

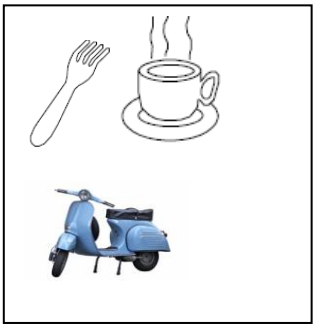

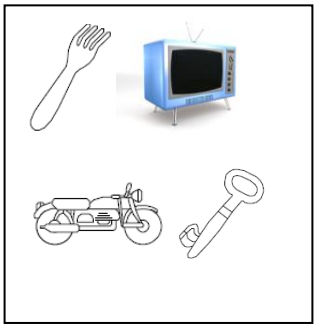

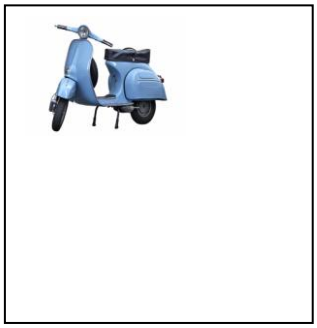

Entoure la boite qui a le moins d'objets.

Exercice 12

Dessine les collections.

5

10

15

X Exercice 13

Entoure le nombre d'objets demandé.

12

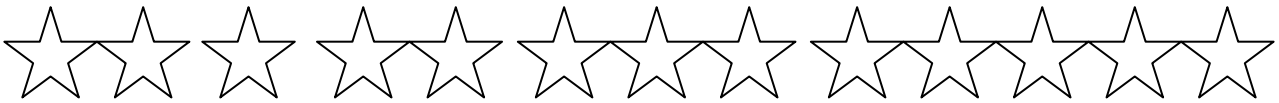

4

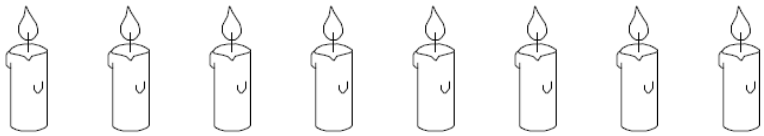

9

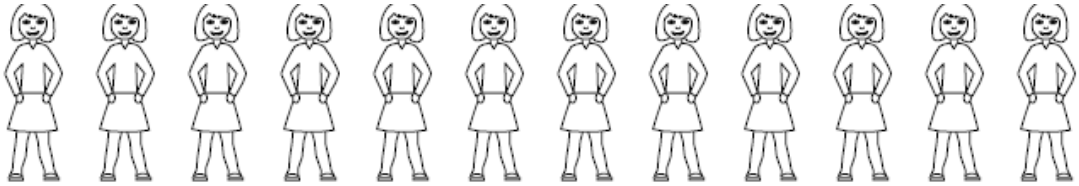

⌂ Exercice 14

Fais une croix sur 12 ronds.

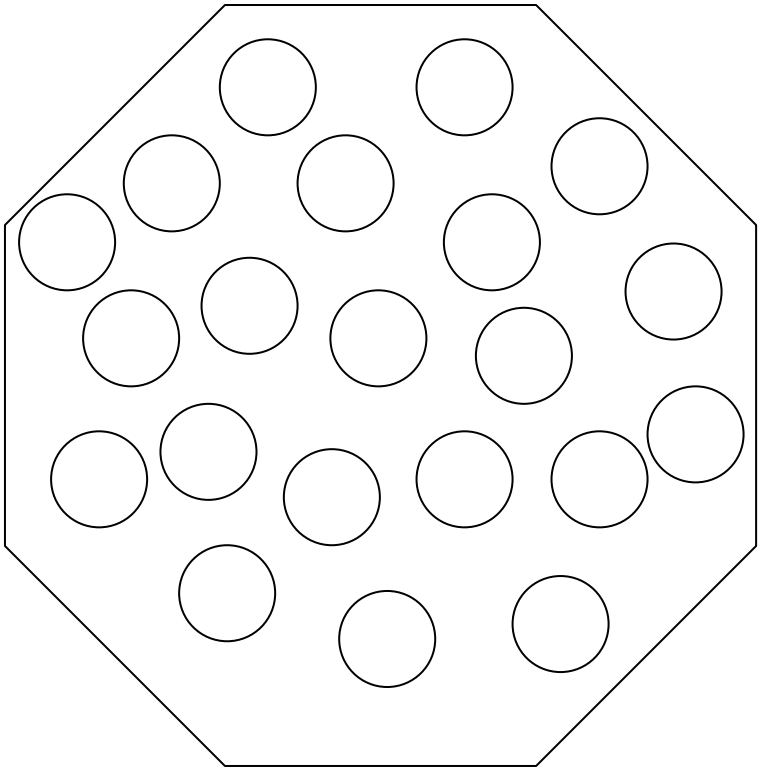

Fais une croix sur 17 ronds.

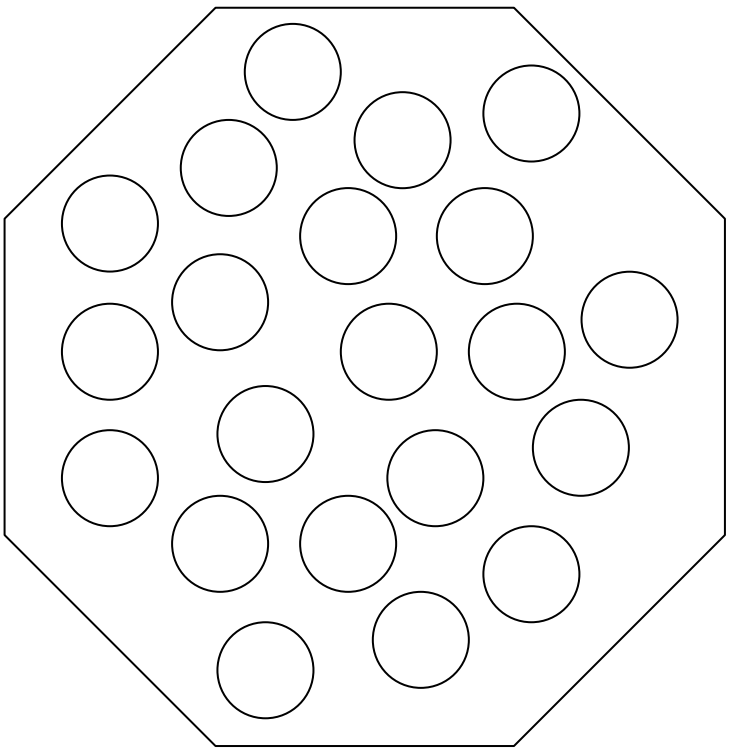

O Exercice 15

Ecris le nombre qui manque.

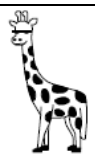	4	5	6		8	9

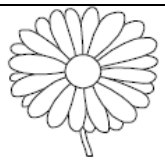	11		13	14	15	16

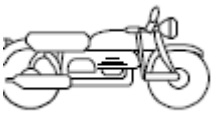	8	9		11	12	13

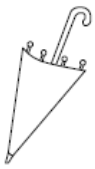	24	25	26		28	29

☼ Exercice 16

Complète le tableau.

Juste avant	Nombre	Juste après
	6	
	10	
	19	

X Exercice 17

Entoure le nombre le plus grand.

9 2

12 5

15 2 18

◊ Exercice 18

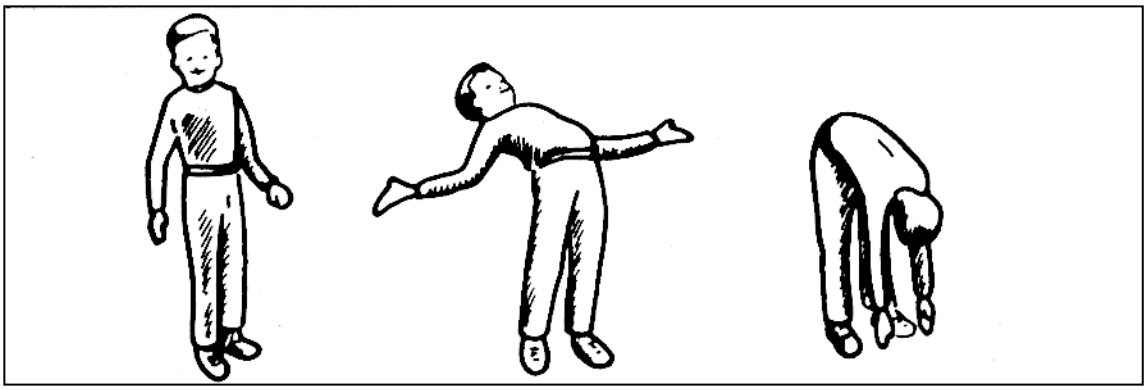

Entoure le garçon qui se penche en avant.

☼ Exercice 19

Entoure le nombre le plus petit

6 9

15 3

11 18 2

⌂ Exercice 20

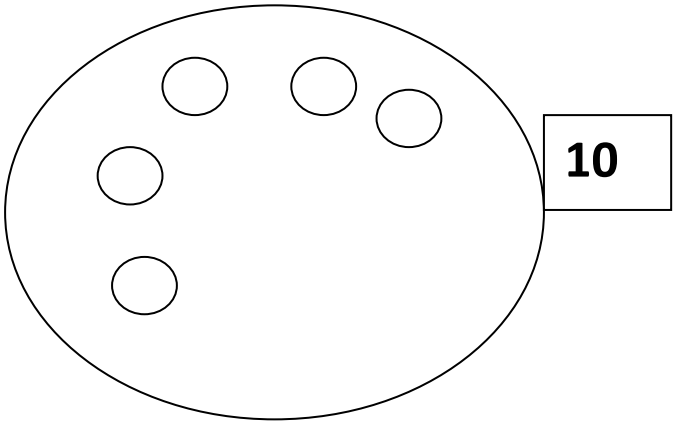

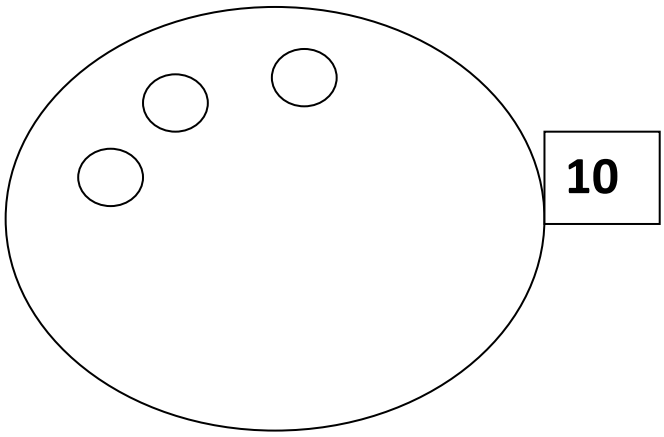

Complète les collections à 10

☼ Exercice 21

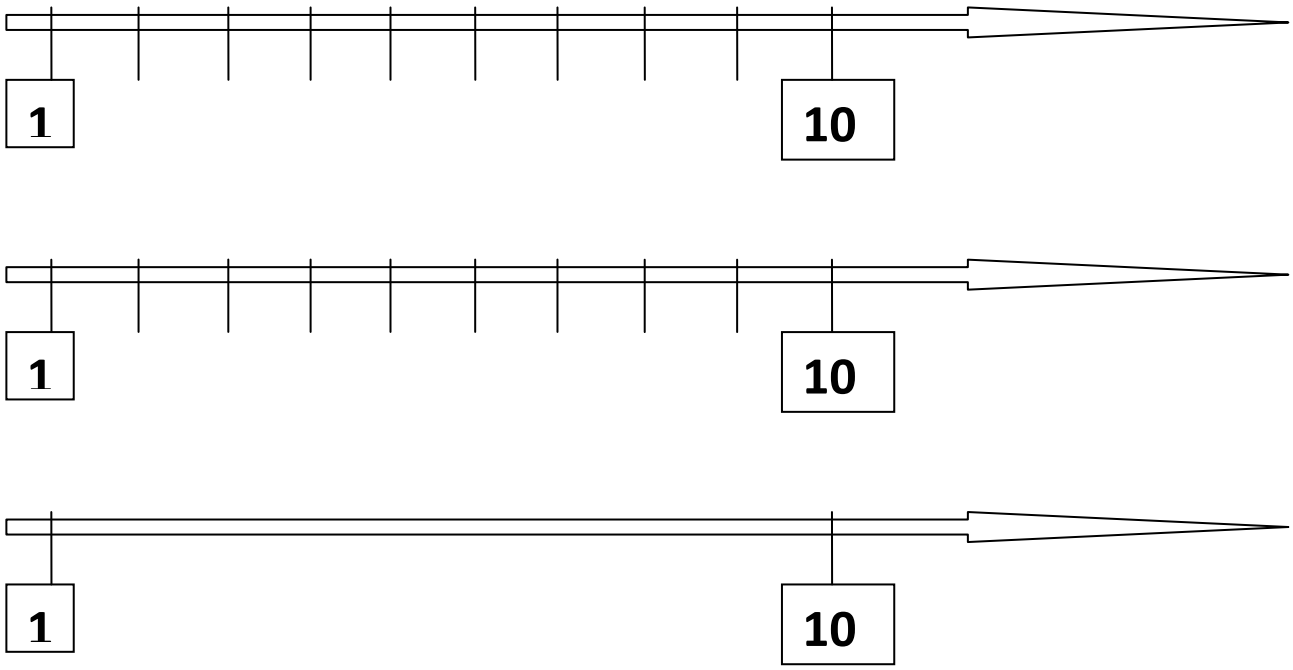

Place le nombre dicté sur la ligne.

X Exercice 22

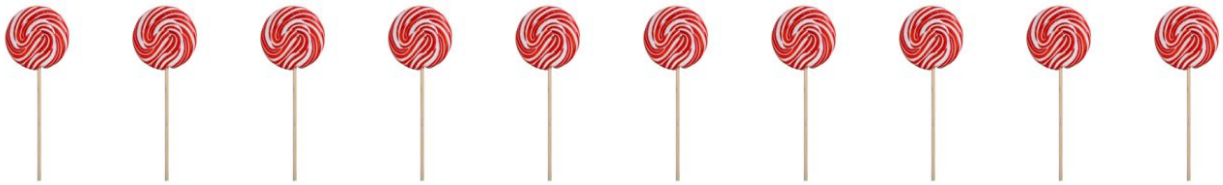

Voici une collection de sucettes, partage-la de manière à ce que Luc en ait **plus que** Léa en les dessinant.

Luc	Léa

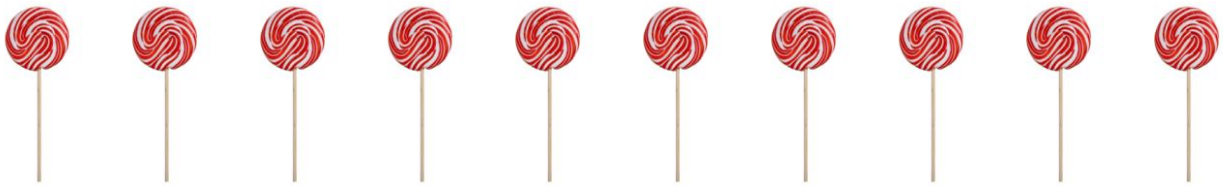

Voici une collection de sucettes, partage-la de manière à ce que Luc en ait **moins que** Léa en les dessinant.

Luc

Léa

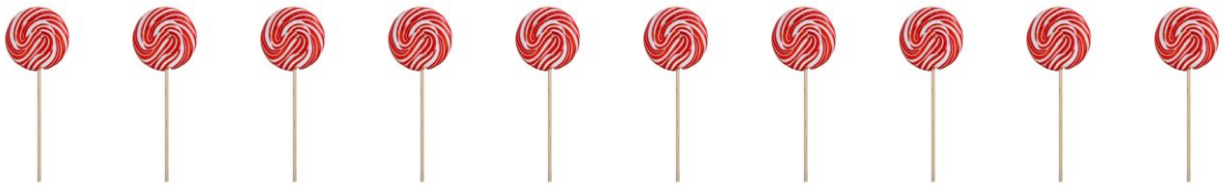

Voici une collection de sucettes, partage-la de manière à ce que Luc en ait **autant que** Léa en les dessinant.

Luc

Léa